1.-

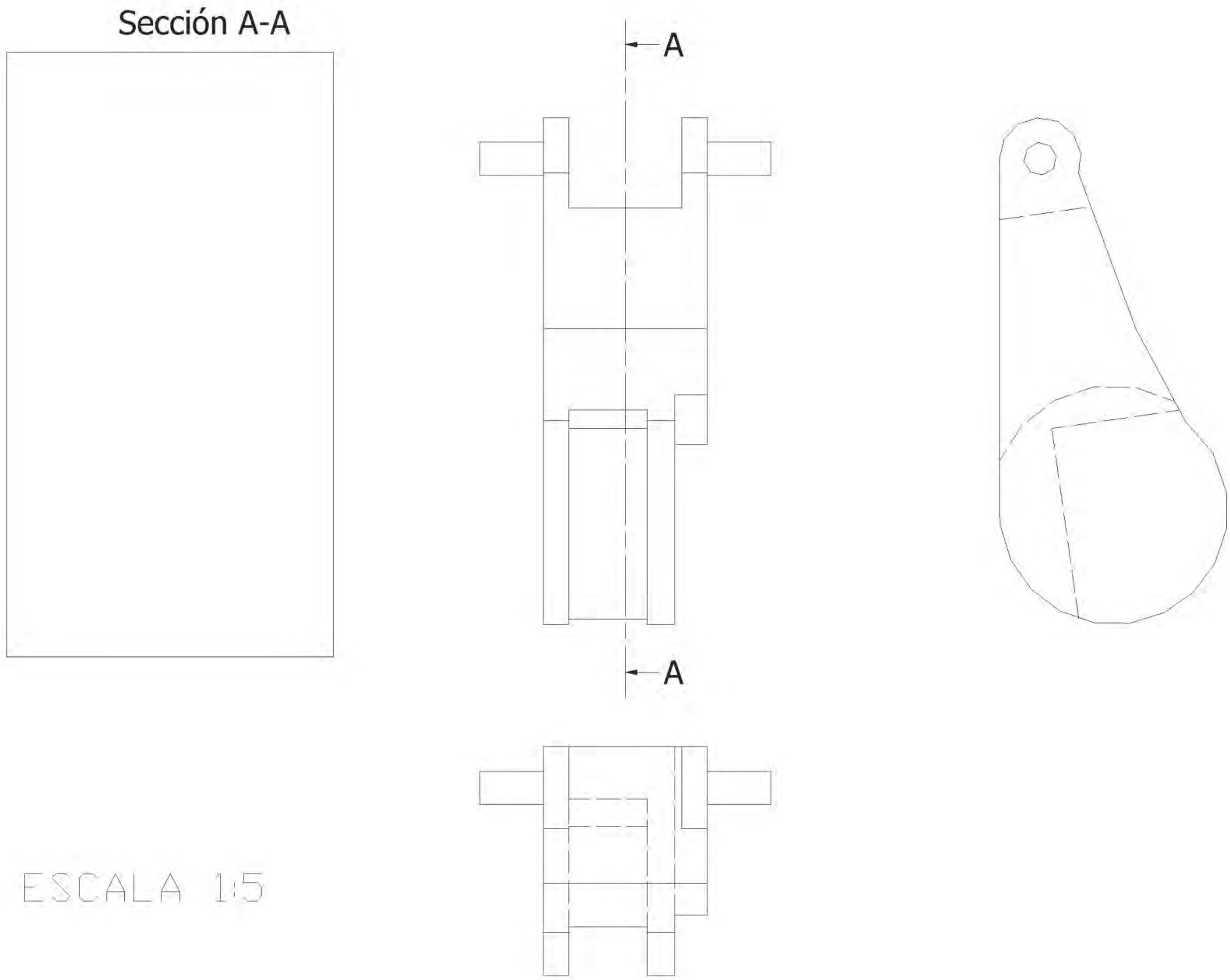

Dada la pieza de la figura, se pide:
1.A.- Dibujar en el papel del enunciado la vista seccionada indicada. **(2 puntos)**
1.B.- Acotar funcionalmente la pieza, también en la hoja del enunciado. **(2 puntos)**

2.- Dibujar en una hoja A3 la perspectiva isométrica correspondiente a la figura del ejercicio anterior, a una escala adecuada al papel. **(4 puntos)**

3.- Para un biestable RST actuado por nivel:
Crear un biestable RST (con preset y reset) sólo mediante los circuitos digitales 7400 y 7432 y representar su conexionado. **(2 puntos)**